Exercices supplémentaires

Symétrie axiale d'axe d

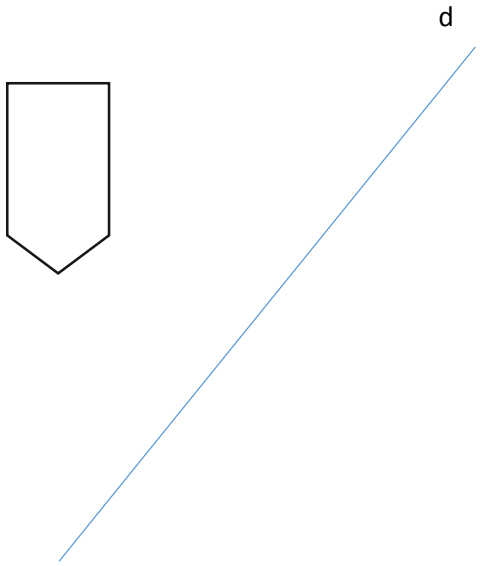

Rotation de -90° autour de M

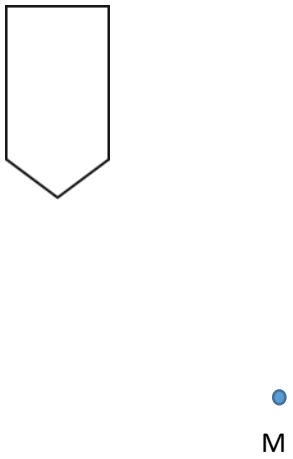

Translation de 4cm dans la direction de f vers la gauche

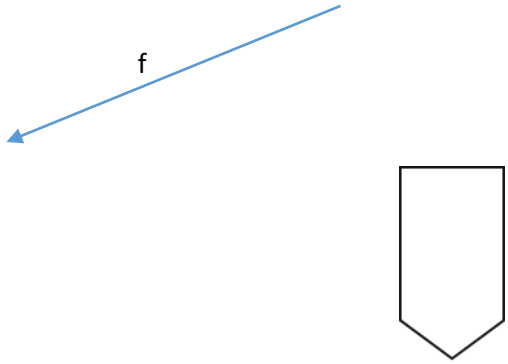

Symétrie centrale par le point O

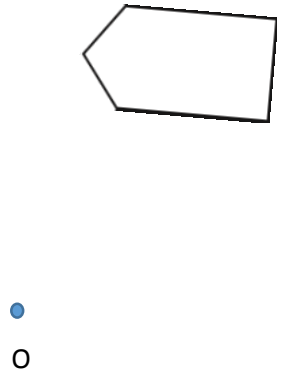